Décomposer 5 – les abricotiers

Compétence : Décomposer le nombre 5.

Consigne : Complète les branches des abricotiers. Il doit toujours y avoir 5 abricots sur la branche (dessine simplement un ou plusieurs cercles orange). Ensuite, tu écriras sur la ligne pointillée le nombre d'abricots que tu as ajoutés.

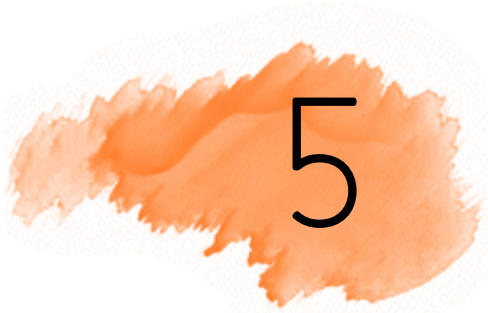

unemaitresse.fr

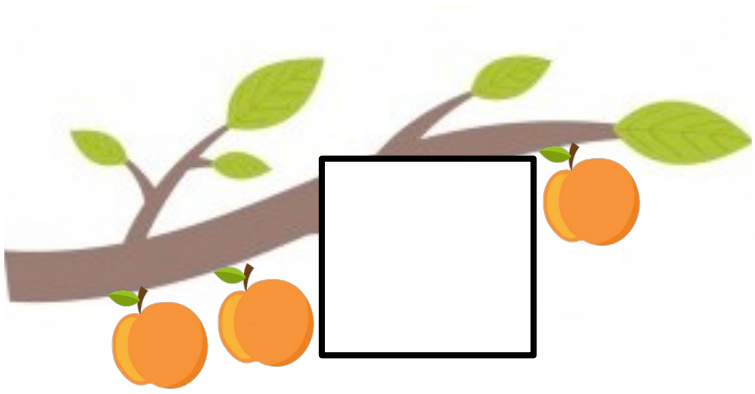

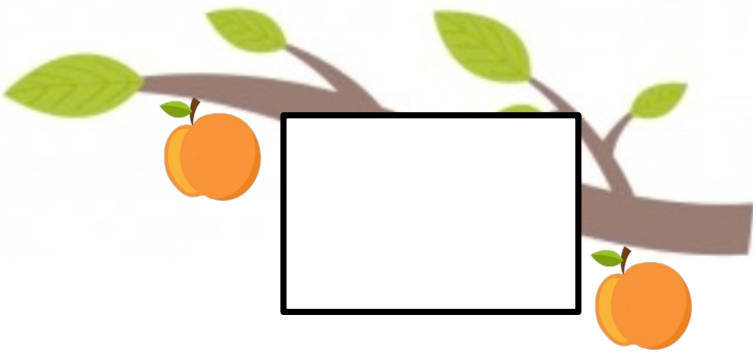

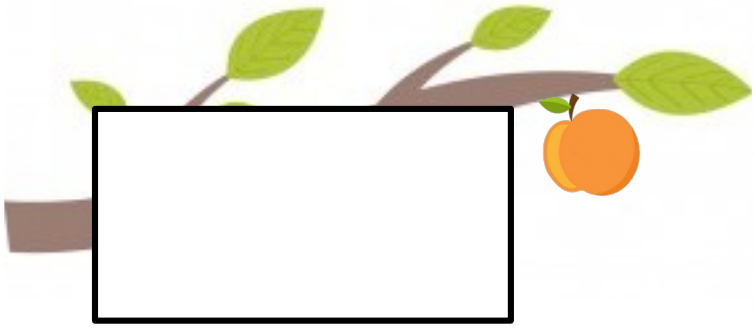

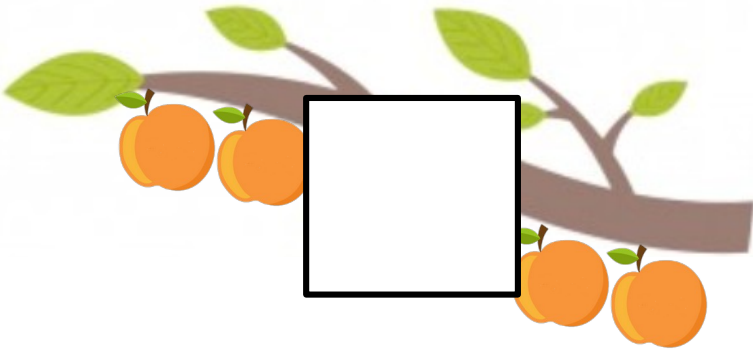

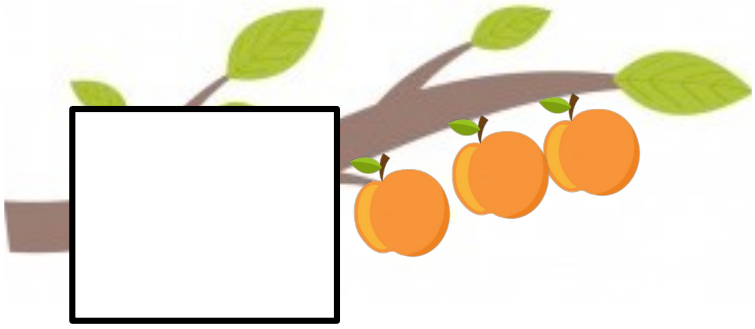

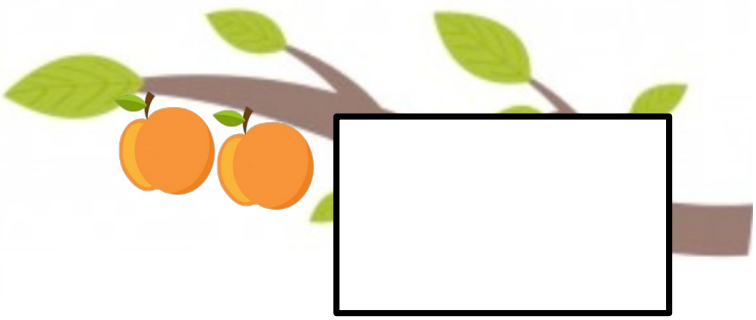
